大きなかず（100未満の数の数え方）①

なまえ	

いくつあるでしょうか。

①

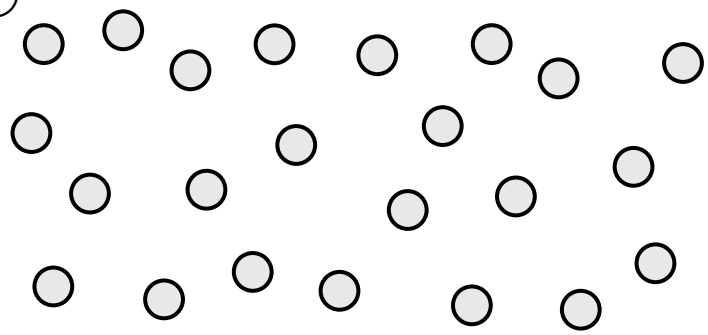

十のくらい	一のくらい

こ

②

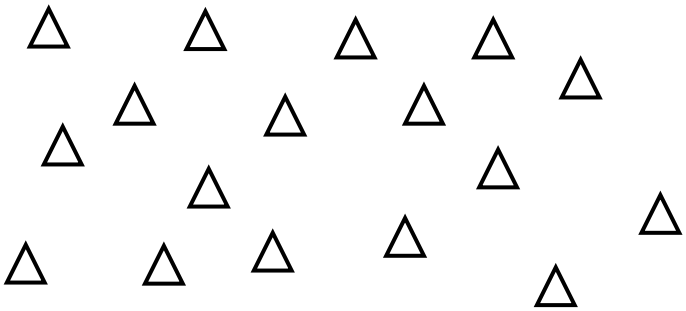

十のくらい	一のくらい

こ

③

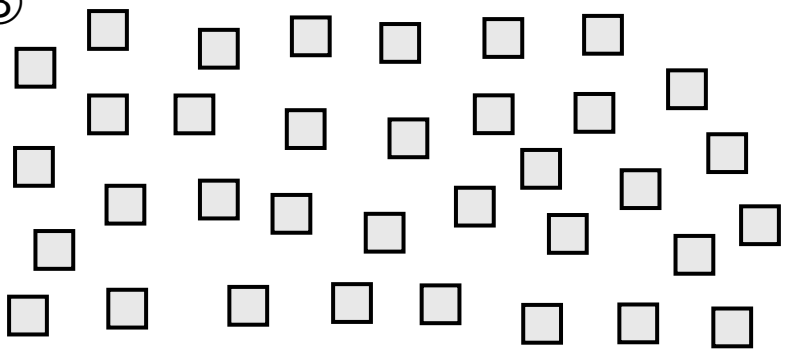

十のくらい	一のくらい

こ

④

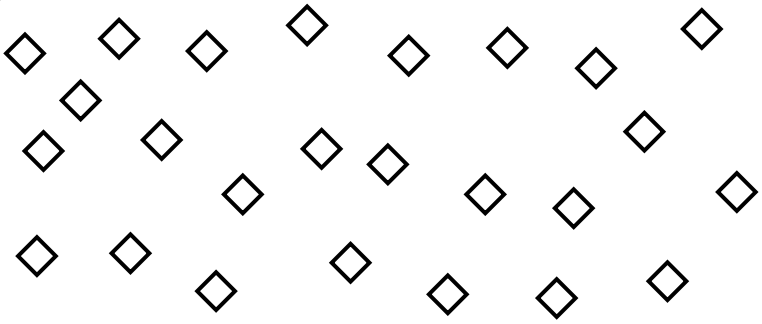

十のくらい	一のくらい

こ

がくしゅうプリント ぴったんこ!

大きなかず（100未満の数の数え方）②

なまえ	

いくつあるでしょうか。

①

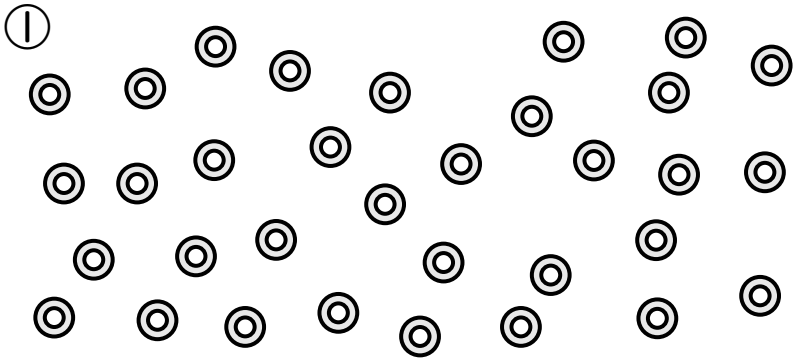

十のくらい	一のくらい

こ

②

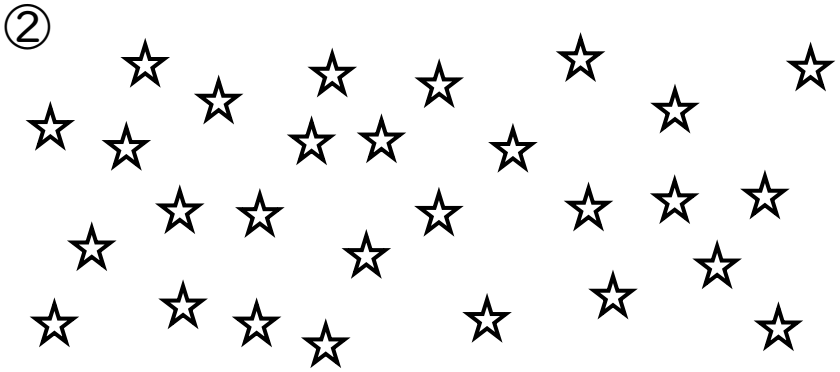

十のくらい	一のくらい

こ

③

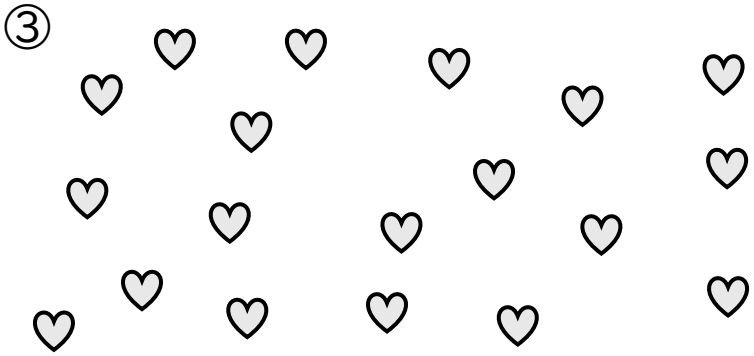

十のくらい	一のくらい

こ

④

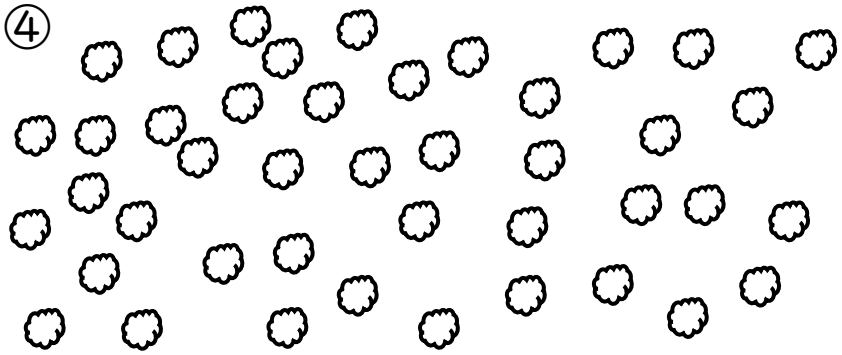

十のくらい	一のくらい

こ

がくしゅうプリント ぴったんこ!

大きなかず（100未満の数の数え方）③

なまえ	

いくつあるでしょうか。

①

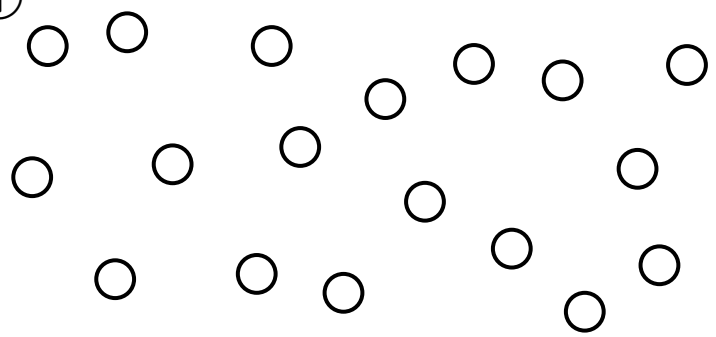

十のくらい	一のくらい

こ

②

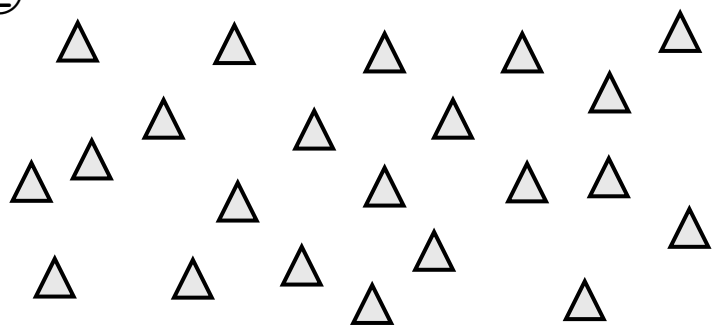

十のくらい	一のくらい

こ

③

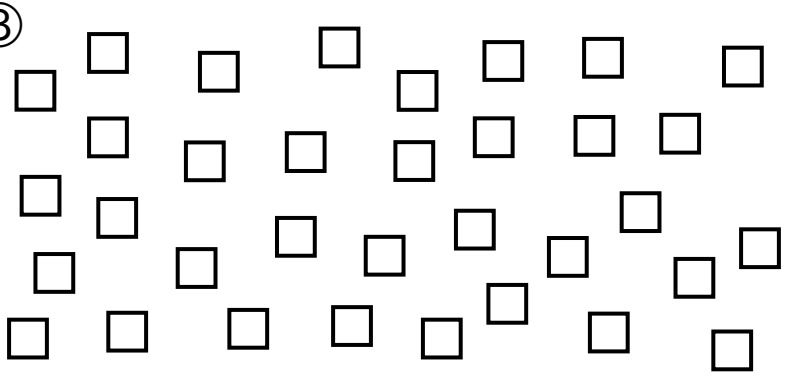

十のくらい	一のくらい

こ

④

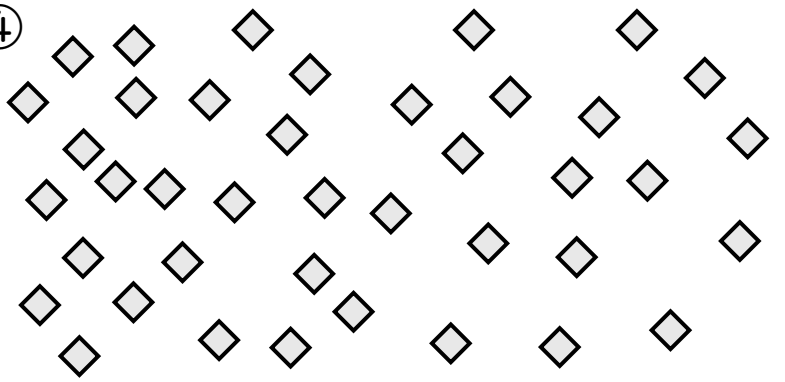

十のくらい	一のくらい

こ

がくしゅうプリント ぴったんこ!

大きなかず（100未満の数の数え方）④

なまえ	

いくつあるでしょうか。

①

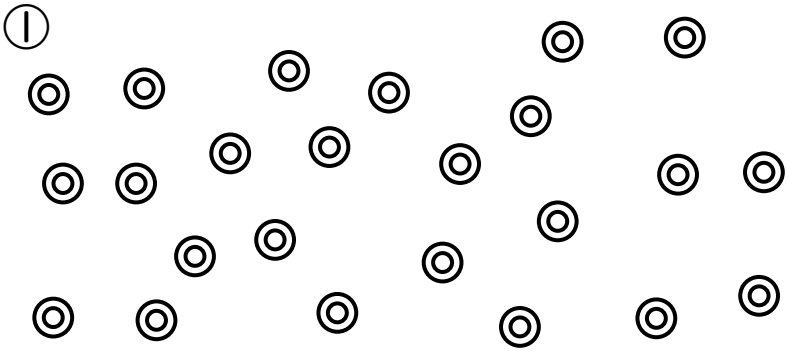

十のくらい	一のくらい

こ

②

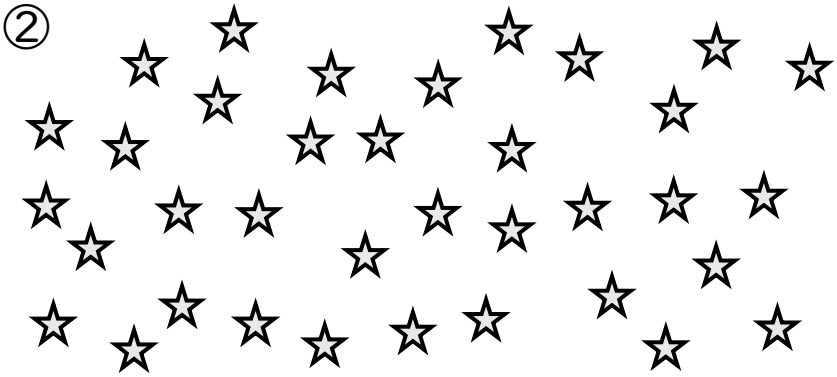

十のくらい	一のくらい

こ

③

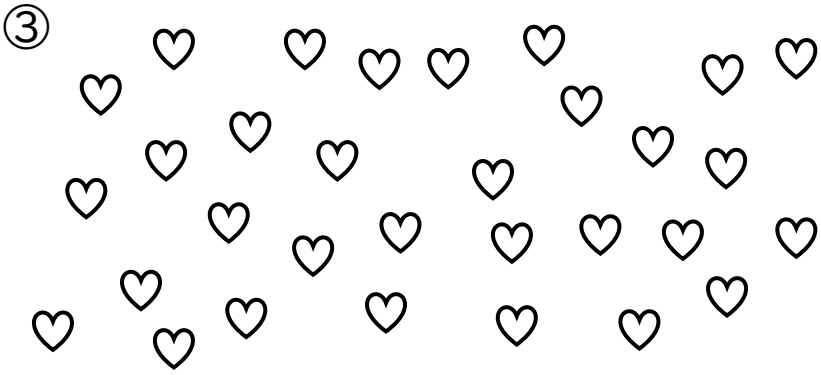

十のくらい	一のくらい

こ

④

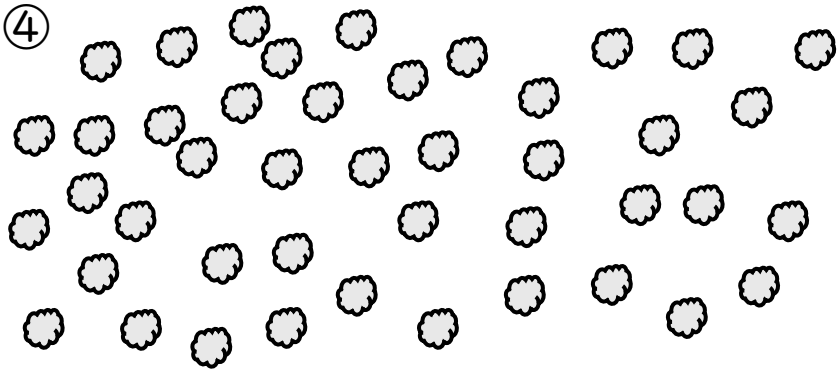

十のくらい	一のくらい

こ

がくしゅうプリント ぴったんこ!

大きなかず（100未満の数の数え方）⑤

なまえ	

いくつあるでしょうか。

①

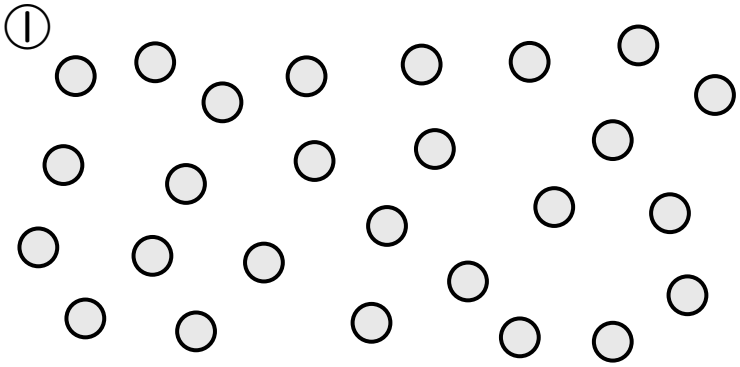

十のくらい	一のくらい

こ

②

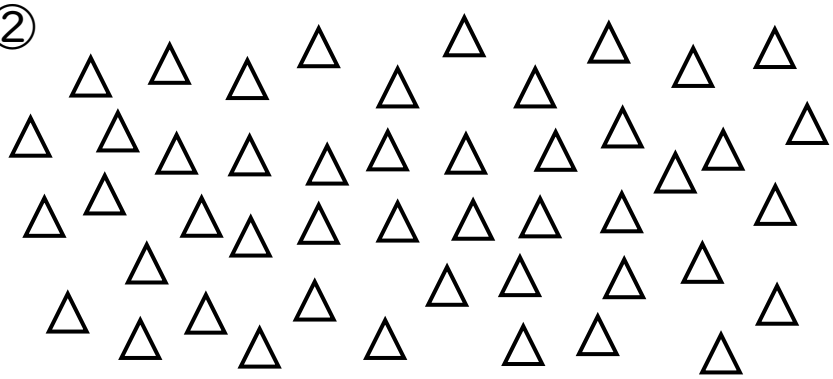

十のくらい	一のくらい

こ

③

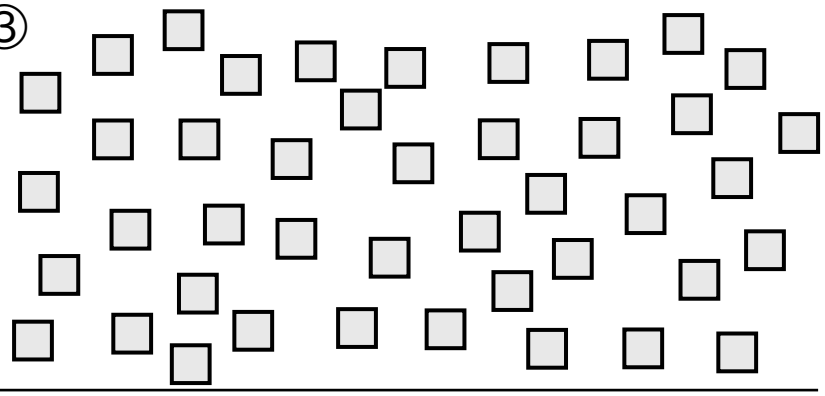

十のくらい	一のくらい

こ

④

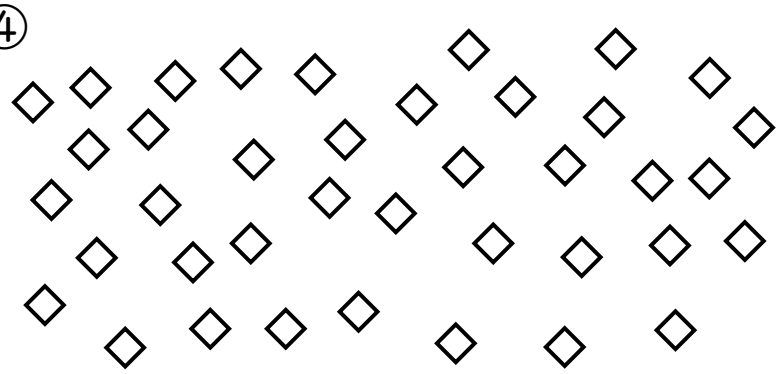

十のくらい	一のくらい

こ

がくしゅうプリント ぴったんこ!